مُرَاقَبَة لِنَاقَة أَقْسَام التَّذْكِيرِي " فُولْتِير"

النَّشَاط : رِيَاضِي مَنْطِقِي	الفَرْقَة " إِبْتِسَام وَرْدِي

التَّعْلِيمَة 1 : أَكْتُبُ

13

. . . . . .

. . . . . .

. . . . . .

. . . . . .

ثَلَاثَةَ عَشَرَ

. . . . . .

. . . . . .

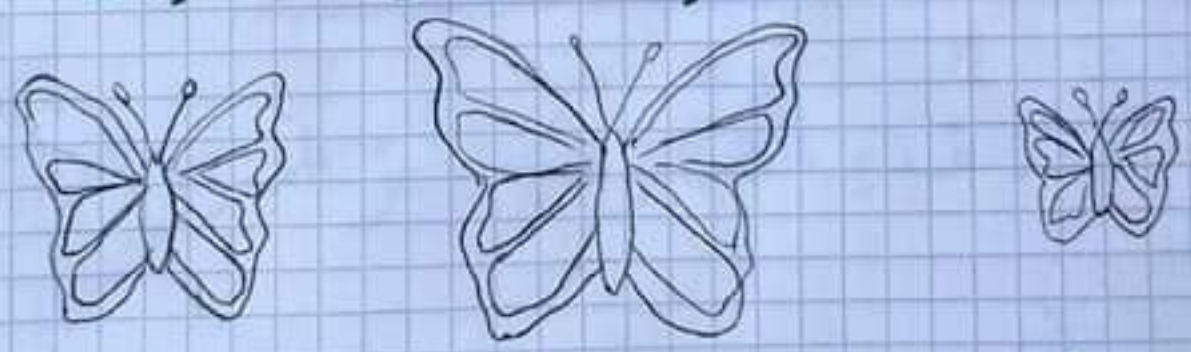

التَّعْلِيمَة 2 : أَضَعُ فِي خَطٍّ مُغْلَقٍ أَكْبَرَ فَرَاشَةٍ وَأَلْوَنَ أَصْغَرَهَا

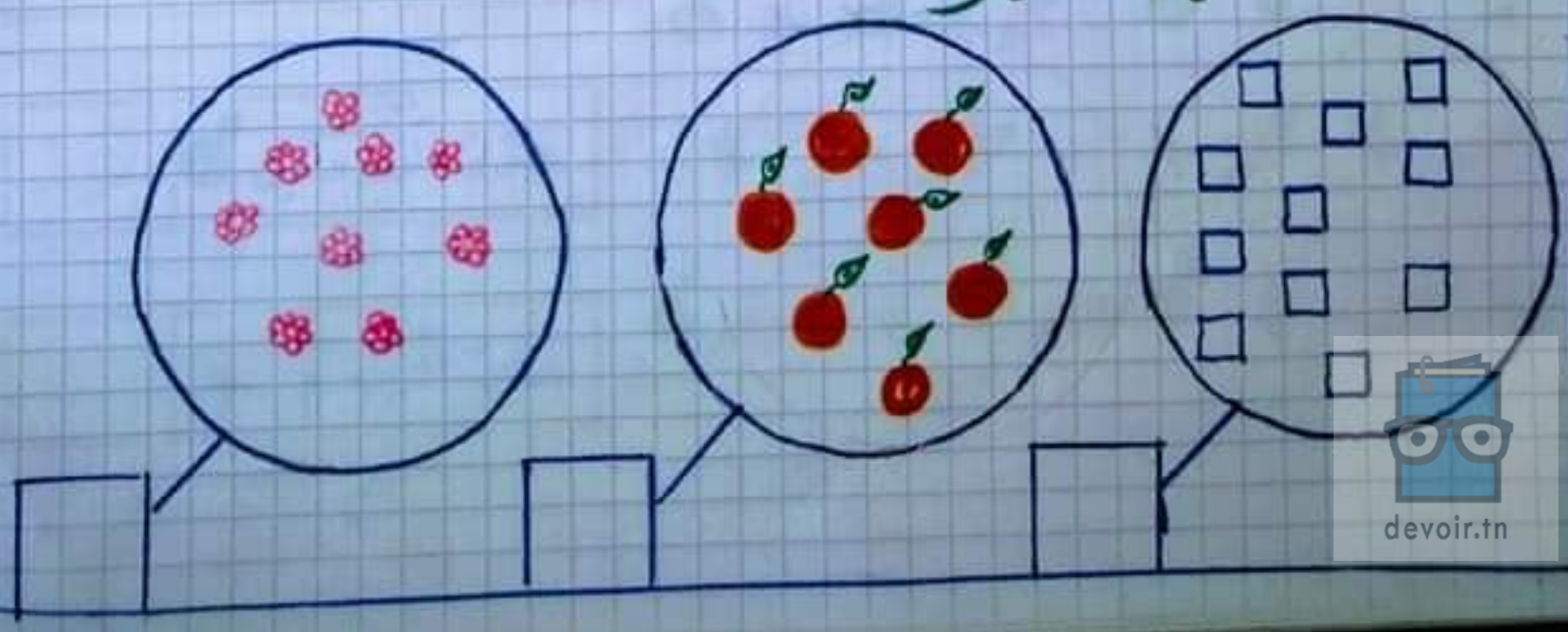

التَّعْلِيمَة 3 : أَضَعُ عَلَامَةَ (×) تَحْتَ المَجْمُوعَةِ الَّتِي تَحْتَوِي عَلَى عَدَدٍ أَقَلَّ مِنَ العَاشِرِ

devoir.tn

التمرين 4

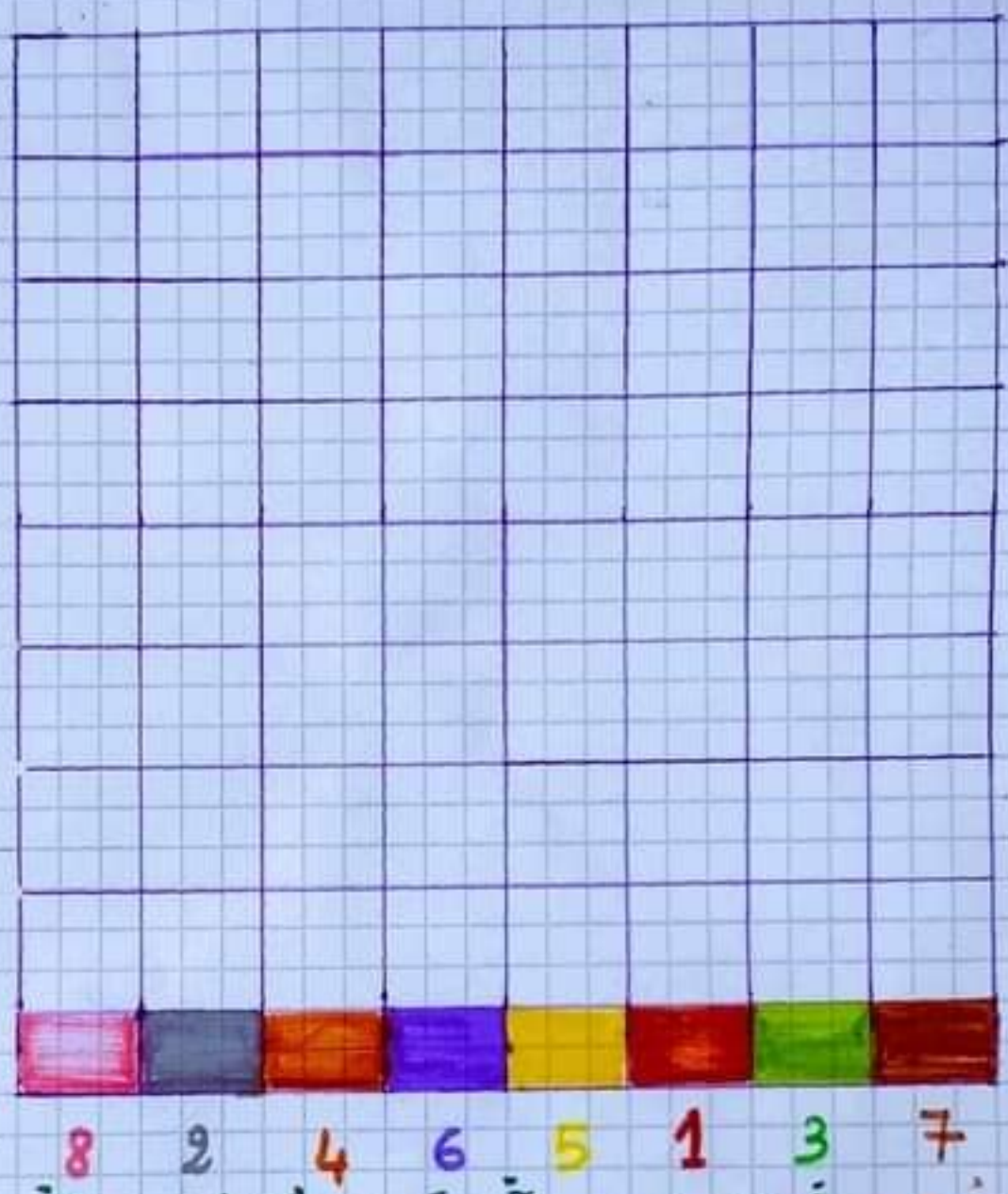

: أُوَامِرُ تَلْوِينَ التَّرْبِيعَاتِ وِفْقًا لِلْعَدَدِ الْمَطْلُوبِ

التمرين 5

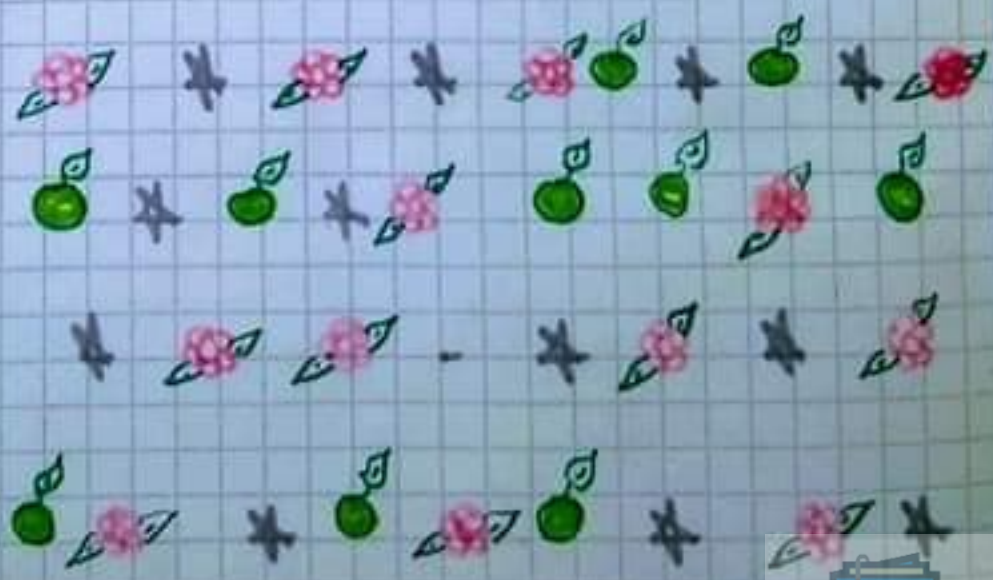

: أَعُدُّ هَذِهِ الْعَنَاصِرَ ثُمَّ أُعَبِّرُ بِالْعَدَدِ :

عَدَدُ الأَزْهَارِ	
عَدَدُ التُّفَّاحَاتِ	
عَدَدُ النُّجُومِ	

devoir.tn

التمرين 6

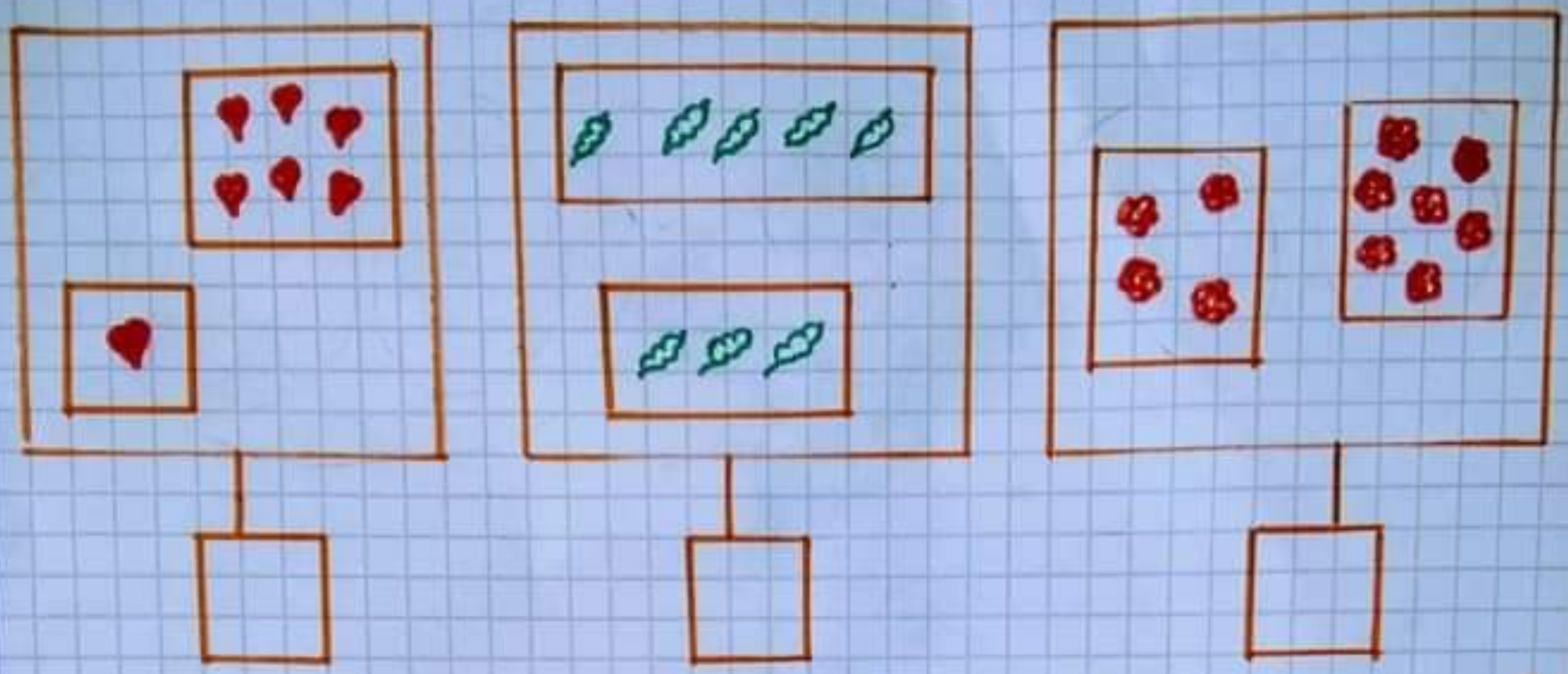

: أحسب عناصر كل مجموعة ثم أكتب العدد المناسب

التمرين 7

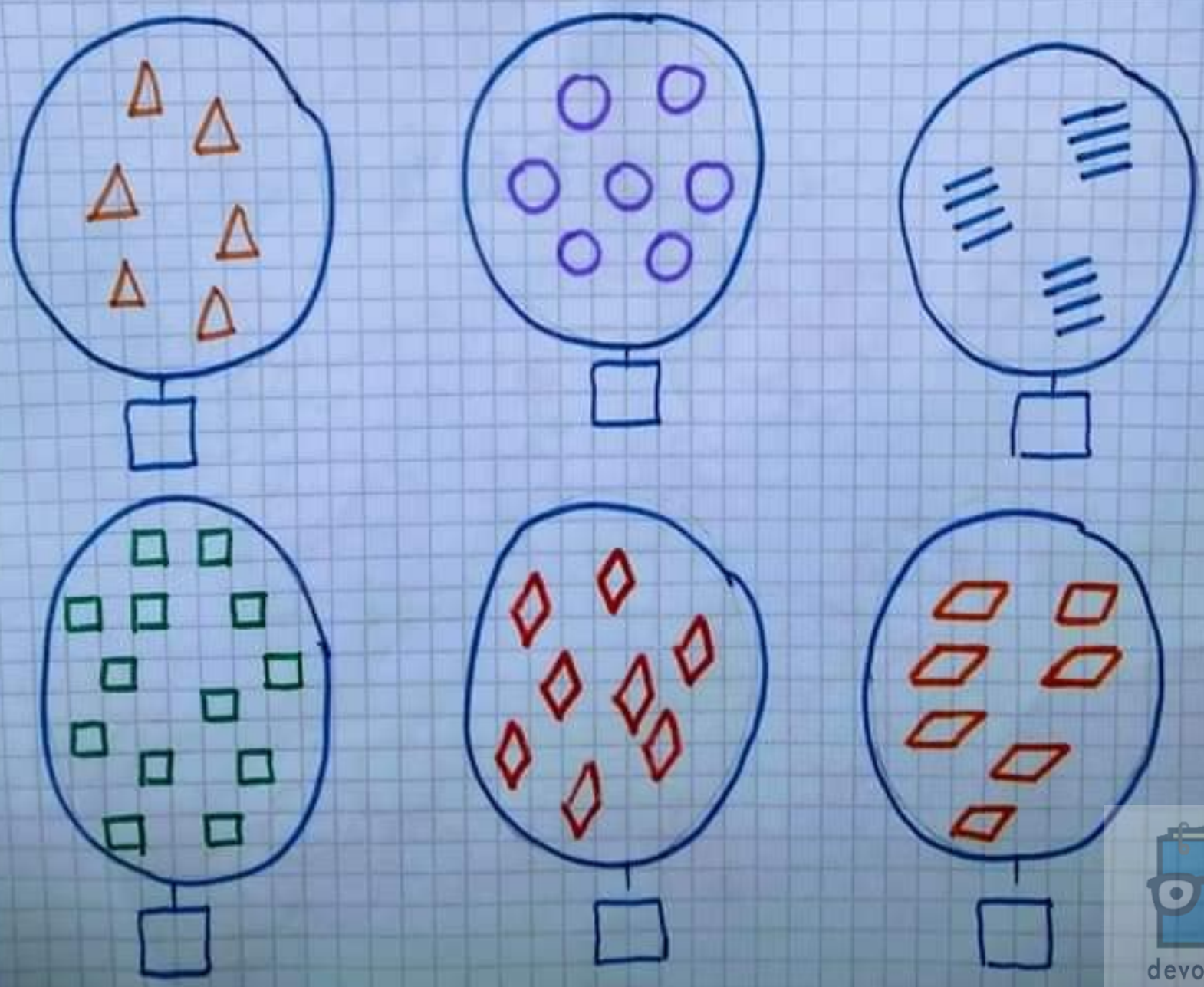

: أكتب العدد المناسب في كل خانة :

devoir.tn

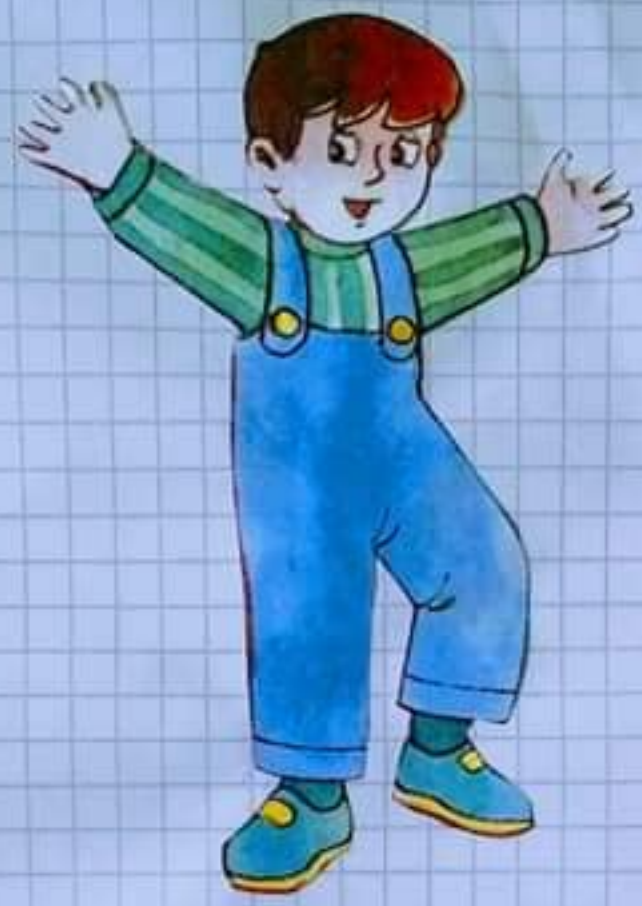

التعليمة 8 : أرسم كرة على يسار سامي وقبعة فوق رأسه

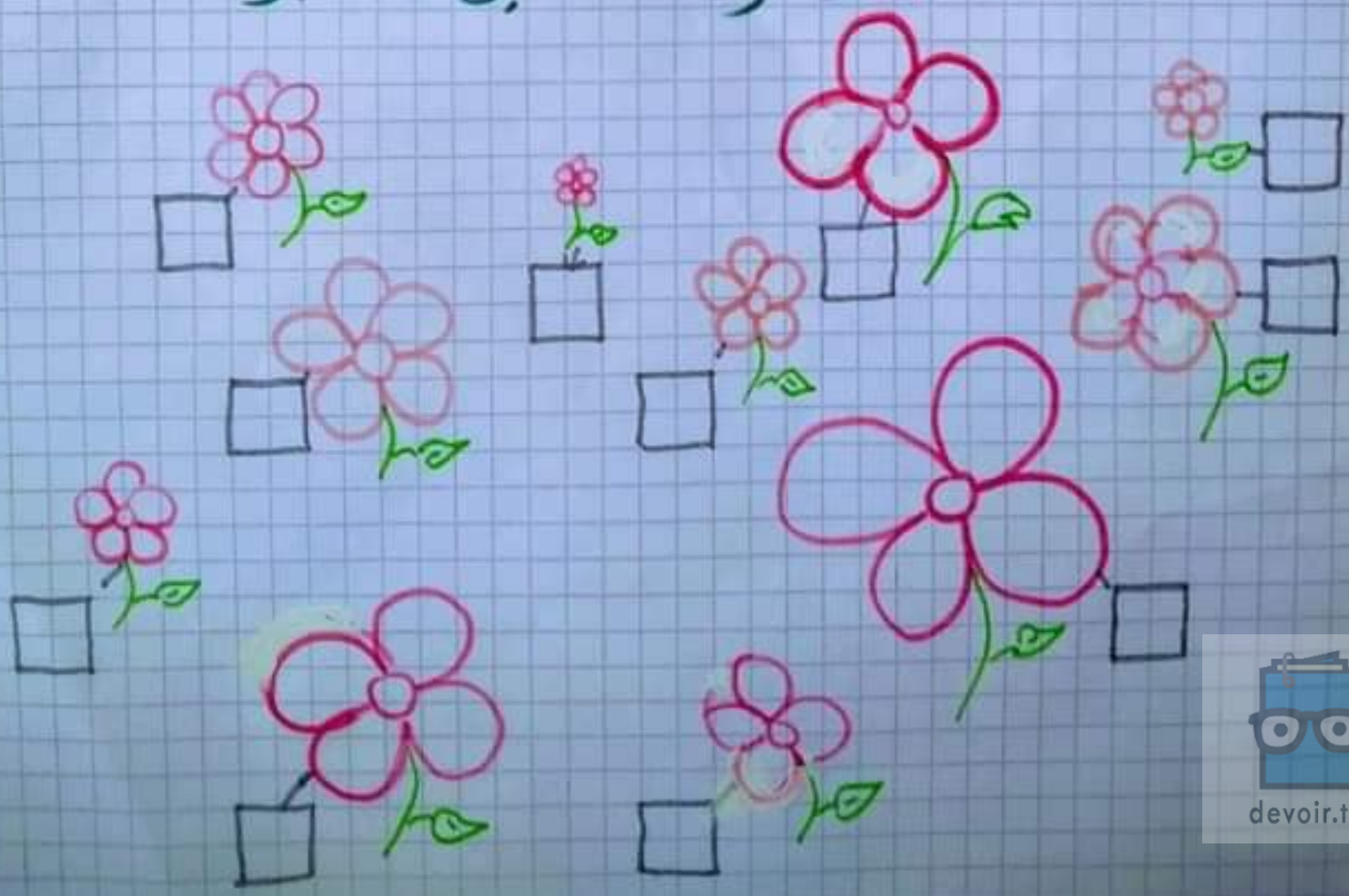

التعليمة 9 : أرتب الأزهار من الأصغر إلى الأكبر:

devoir.tn